



3. Le passe muraille

Le kangourou est passé à travers le mur.
Combien de cubes a-t-il fait tomber dans cette construction ?



13 . Un cube en or




Un orfèvre a un cube en or de 4 cm de côté.
Il découpe ce cube en petits cubes de 1 cm de côté.
Combien de petits cubes obtient-il ?



17 . Le livre de Nicolas



Nicolas ouvre son livre et remarque :
« la somme des nombres indiquant les numéros des
deux pages que je vois est 21 ».
Quel est leur produit ?



20 . Les mensonges



48 cm



666 m



2 km



3 km



430 km

